LARGO, MEDIANO,CORTO

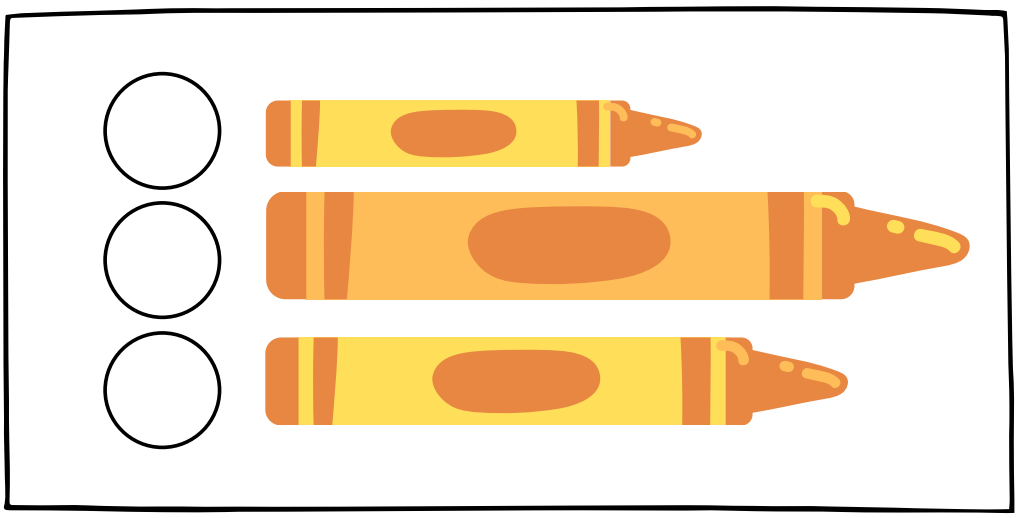

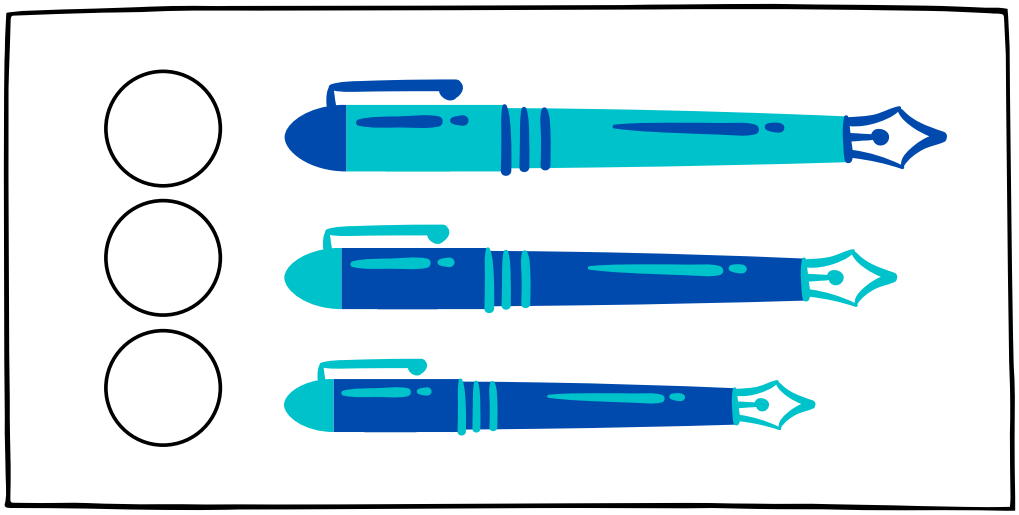

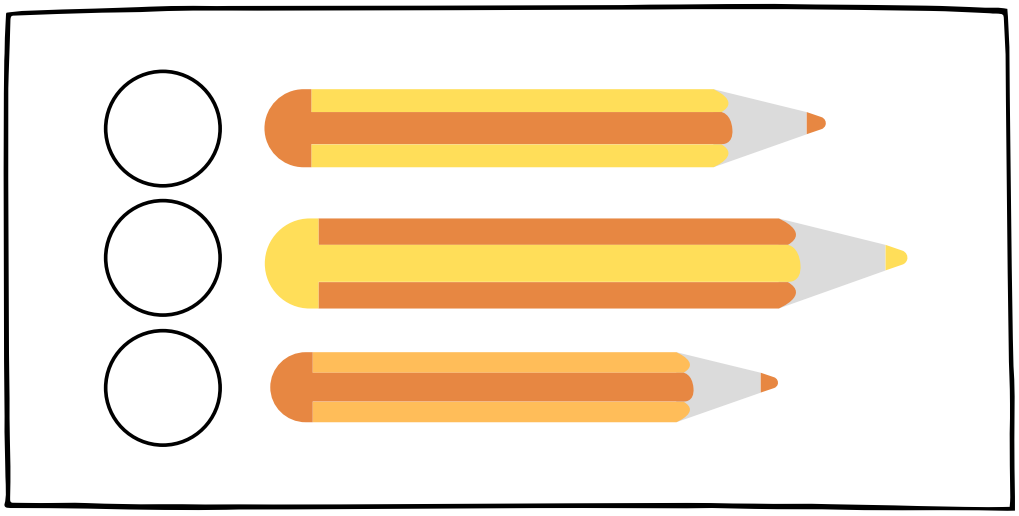

Numere los siguientes grupos con 1, 2 y 3 para mostrar cuál es largo, mediano y corto.

CANTIDADES

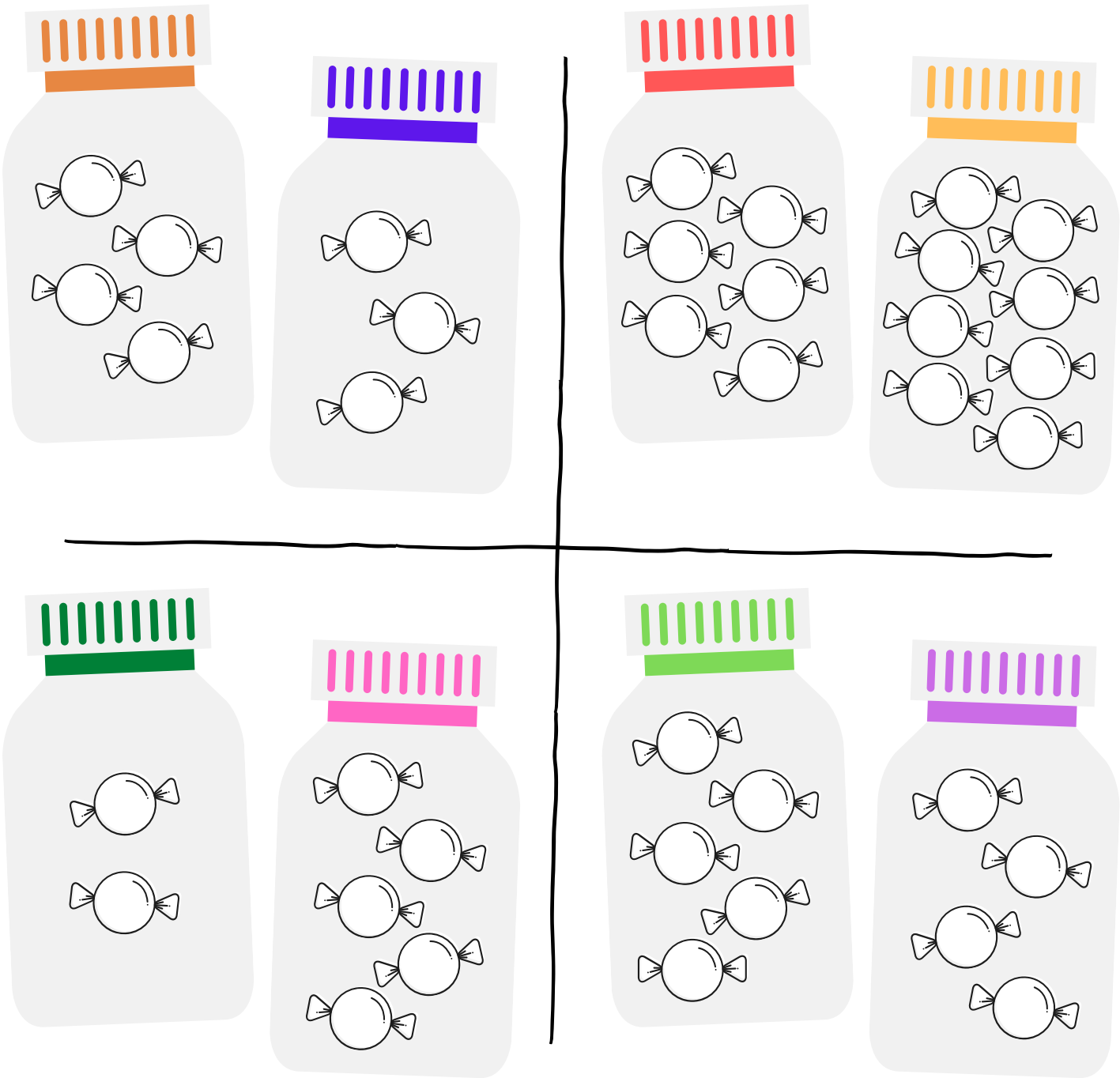

Kandi ganó un concurso! Ayúdala a elegir su premio coloreando los frascos de dulces con más dulces en cada pareja.

COHETES

¡Resuelve las ecuaciones para lanzar los cohetes!

3 x 5	8 x 7	9 x 4	6 x 3
=	=	=	=
7 x 9	1 x 8	9 x 0	5 x 4
=	=	=	=
3 x 8	8 x 6	3 x 8	9 x 2
=	=	=	=

CONTANDO EN LA GRANJA

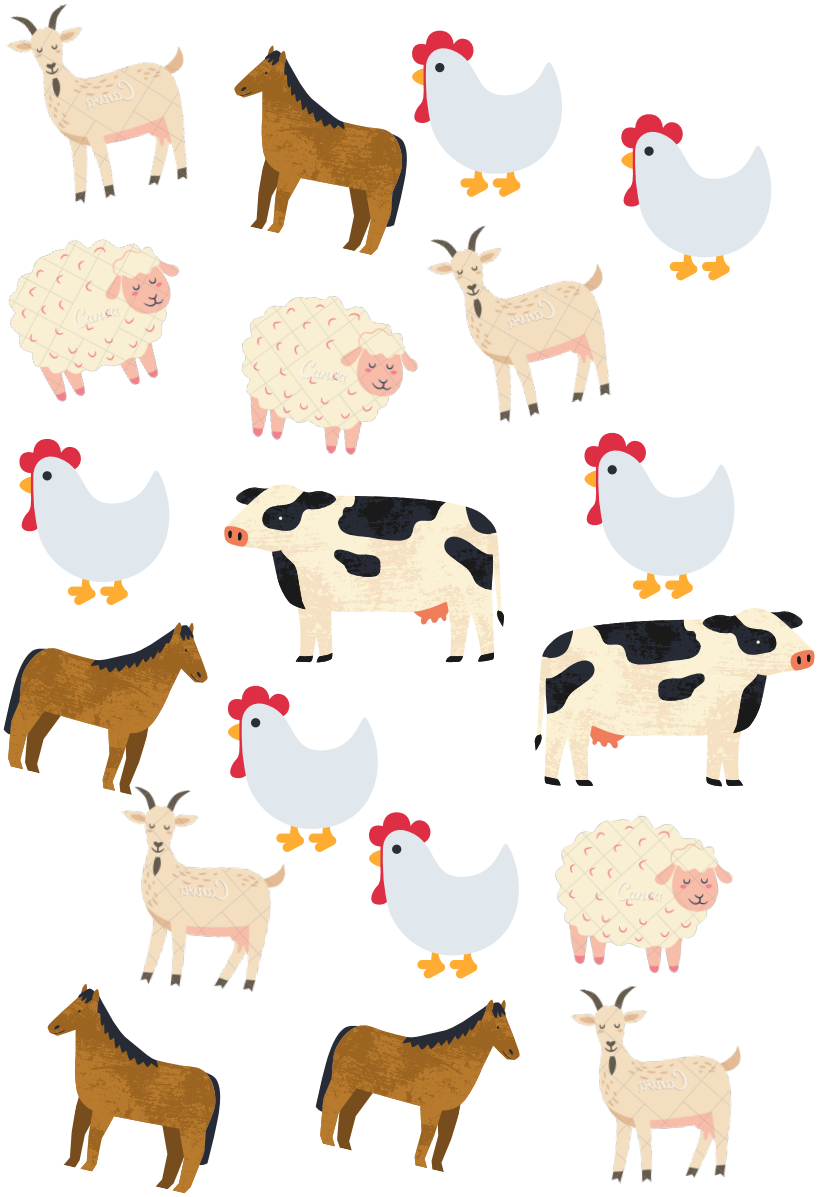

¡Averigüemos cuántos animales tiene el granjero Ben!

ICuente cuántas ovejas, vacas, caballos, pollos y cabras tiene el granjero Ben. Escribe tus respuestas en los cuadros a continuación. Luego agrega cuántos animales tiene en total.

Cabra

Vacas

Caballos

Pollos

Ovejas

_____ ANIMALES

Juguemos con las frutas

¿Cuántas frutas puedes ver? Súmelos todos, luego escriba la respuesta en el cuadro.

Total de frutas